Chapitre 2. Paysans et seigneurs

1. Savoir situer sur une carte : la seigneurie de Wismes

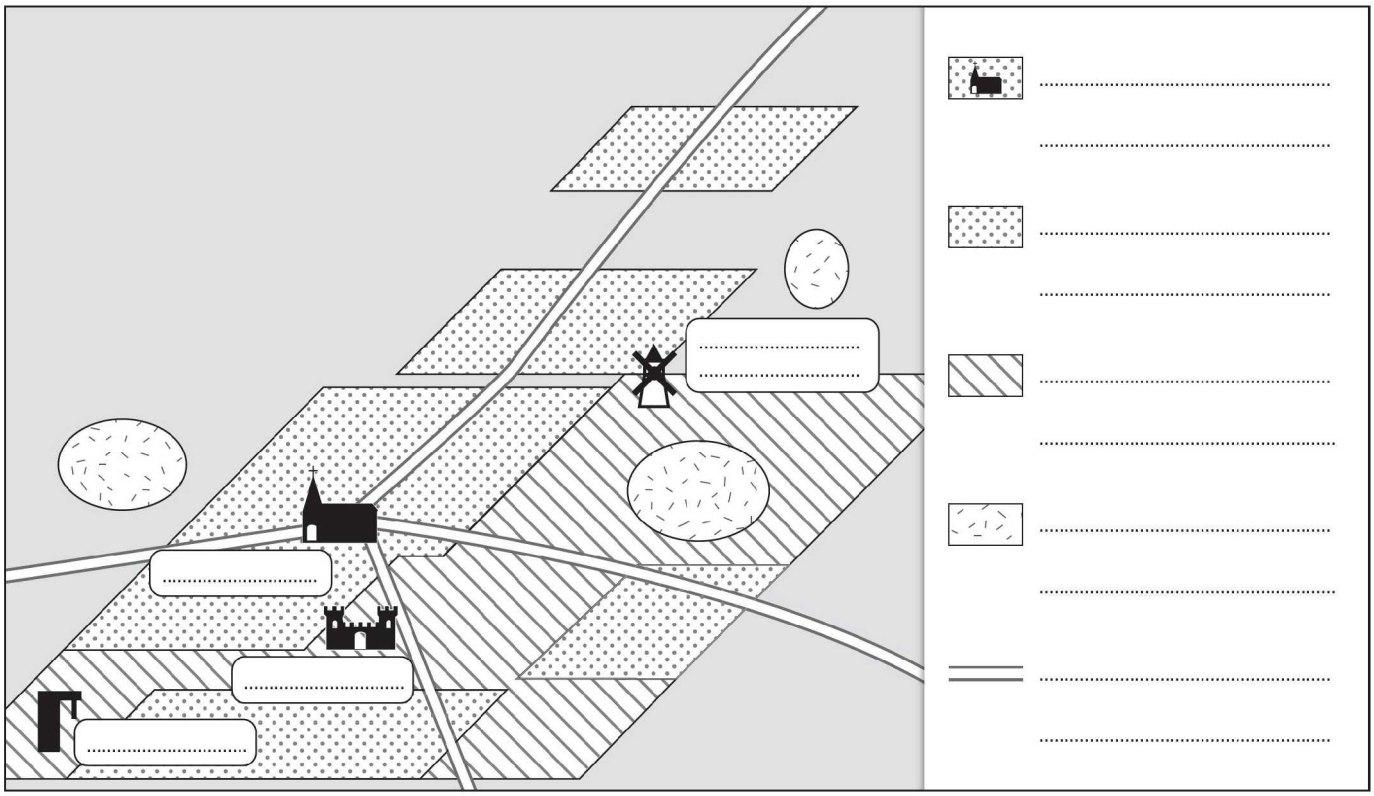

1. Localisez : l'église, le château, le gibet, le moulin seigneurial.
2. Placez dans la légende : les principaux chemins, les bois, le village et les tenures paysannes, les hameaux et les tenures paysannes, la réserve seigneuriale.

2. Décrire quelques aspects du travail paysan au Moyen Âge.

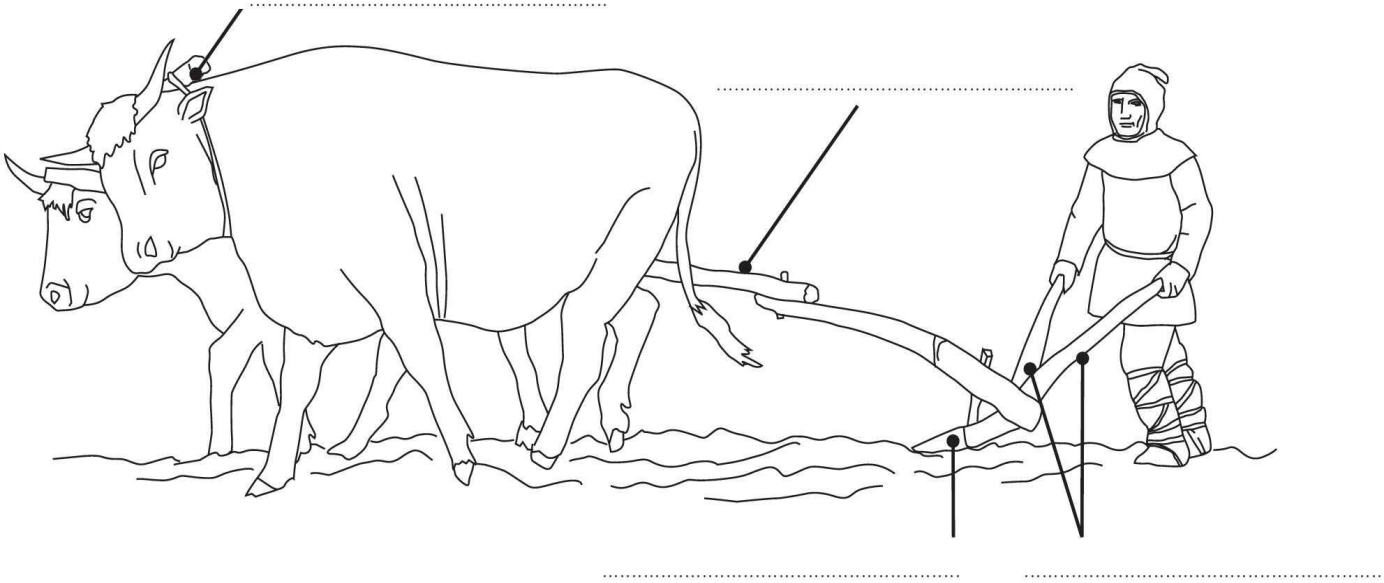

Identifiez sur le dessin les principaux éléments de l'outil :
le joug, le timon, le soc et les mancherons.

Chapitre 2. Paysans et seigneurs

3. Décrire le château du seigneur : Coucy

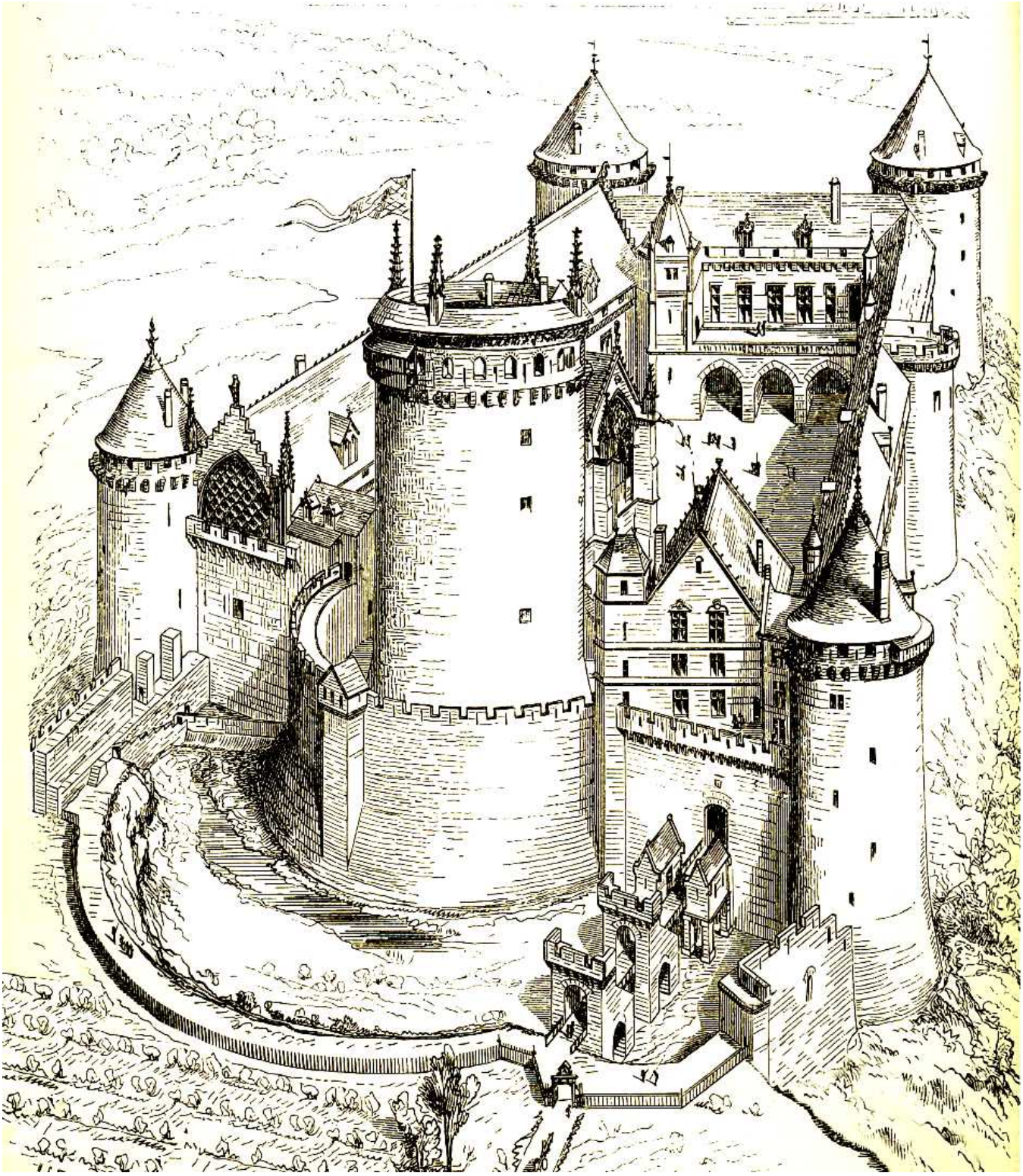

Placez au bon endroit les mots suivants : barbacane et châtelet, basse-cour, chapelle, chemin de ronde, chemise, courtines, créneau, donjon, douves ou fossés, haute-cour, herse, hourds, logis, machîcoulis, merlon, meurtrière.